うめサブローと

さんすうあそび

～お金の計算～

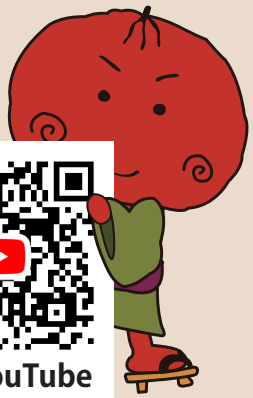

掲載YouTube

【ルール】四角の中にあるお札と小銭を全て足すと、いくらになるでしょう

1問目

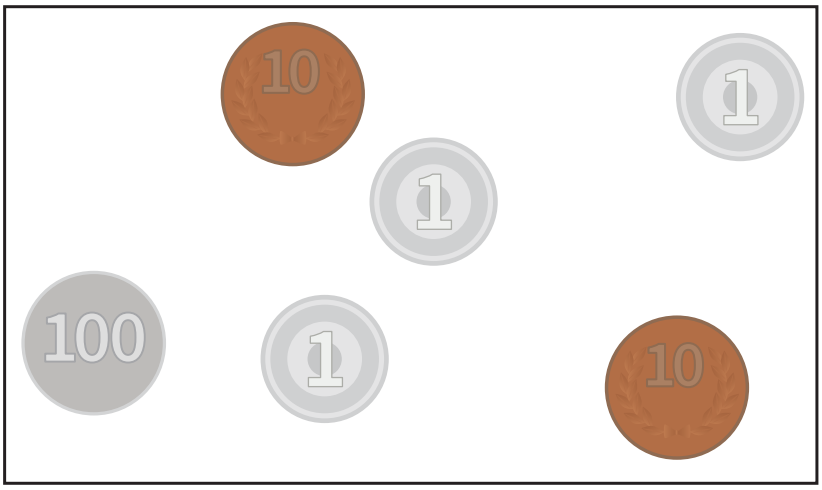

答え

2 問目

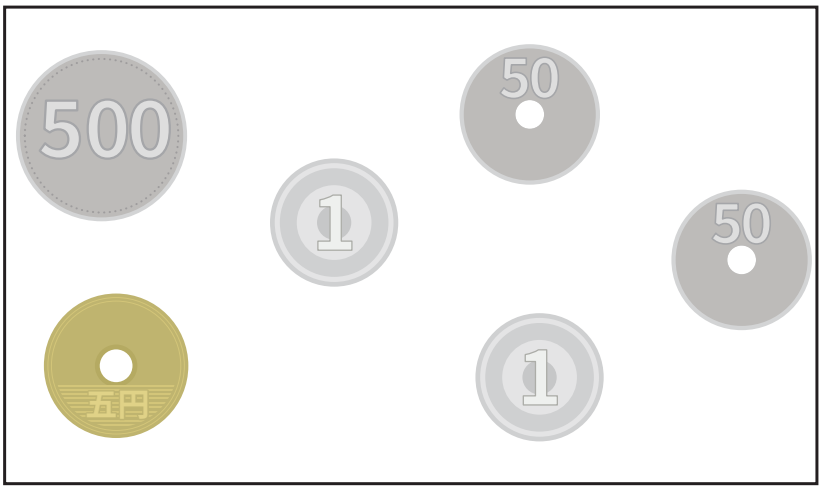

答え

3 問目

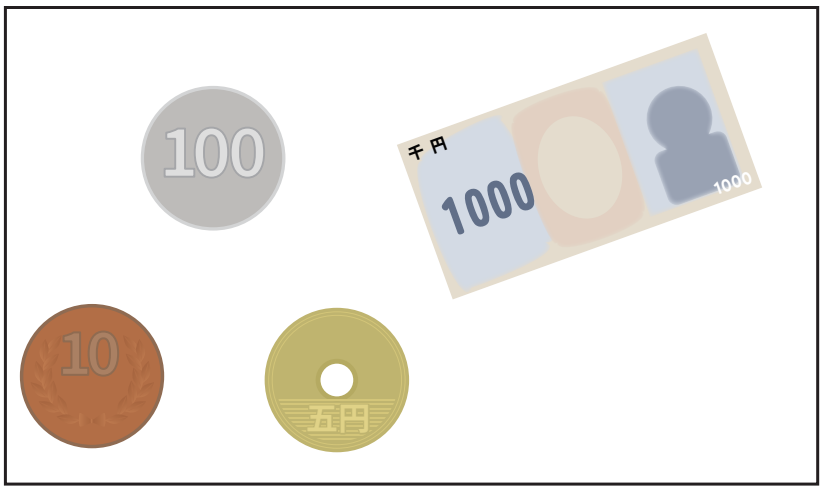

答え

うめサブローと

さんすうあそび

～お金の計算～

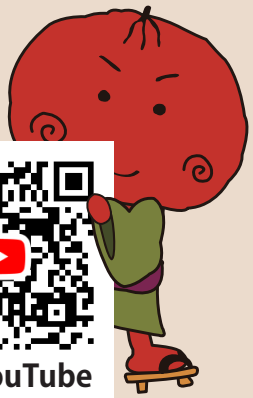

掲載YouTube

【ルール】四角の中にあるお札と小銭を全て足すと、いくらになるでしょう

4 問目

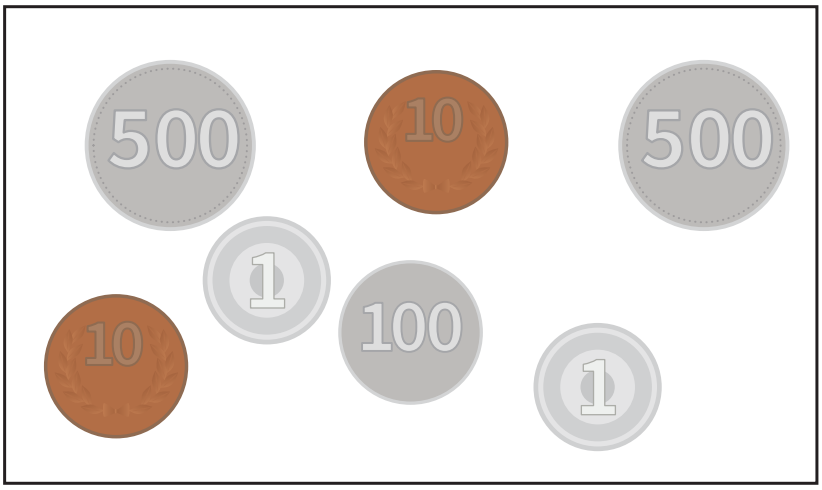

答え

5 問目

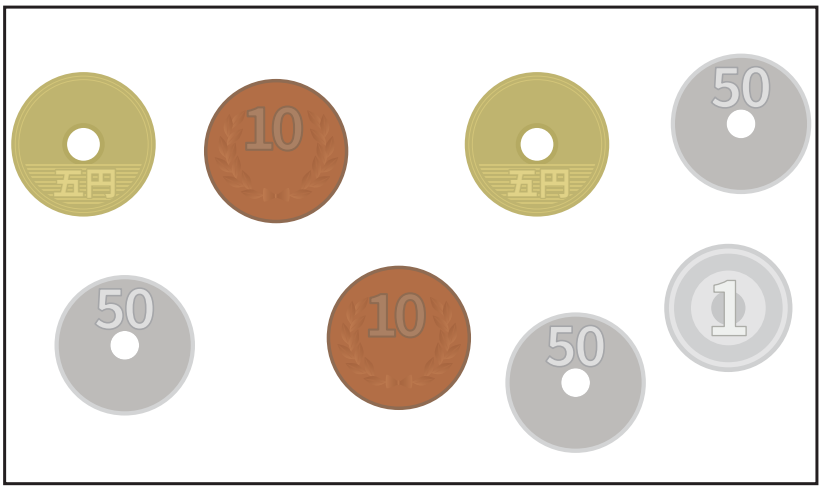

答え

6 問目

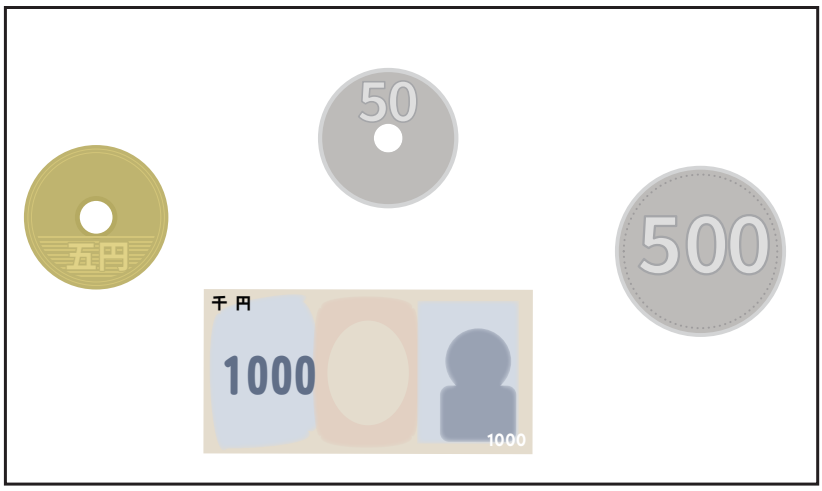

答え

うめサブローと

さんすうあそび

～お金の計算～

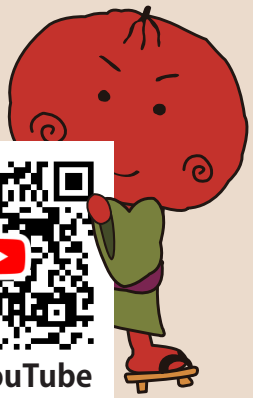

掲載YouTube

【ルール】四角の中にあるお札と小銭を全て足すと、いくらになるでしょう

7 問目

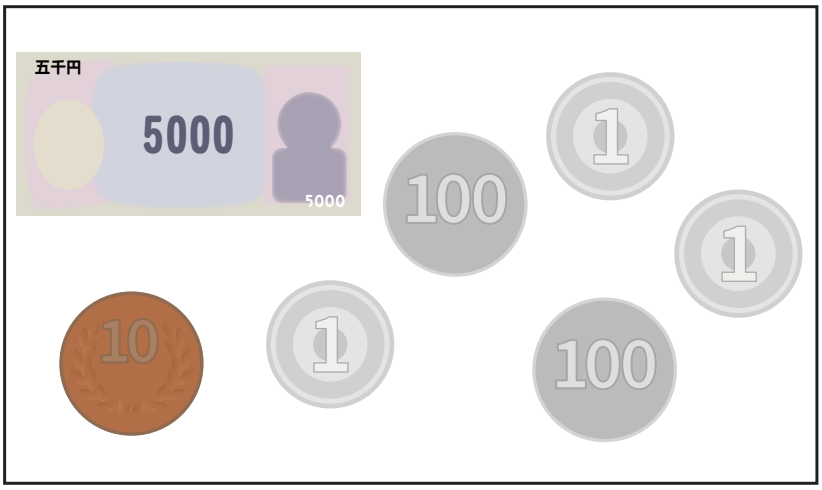

答え

8 問目

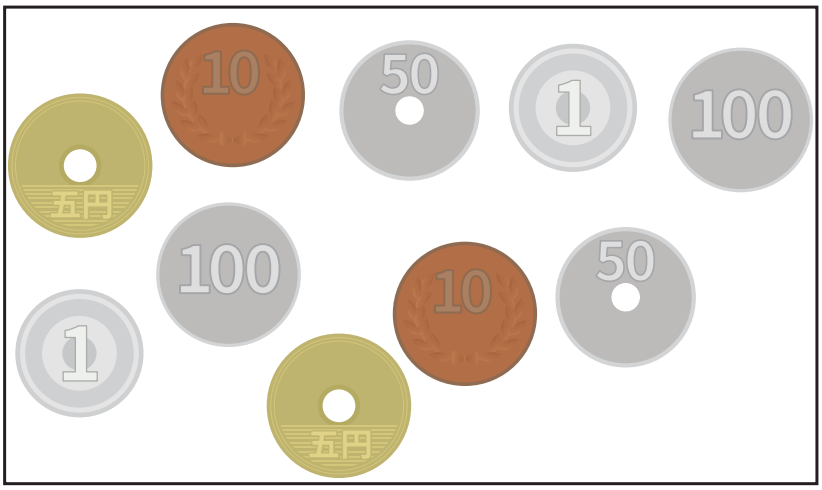

答え

9 問目

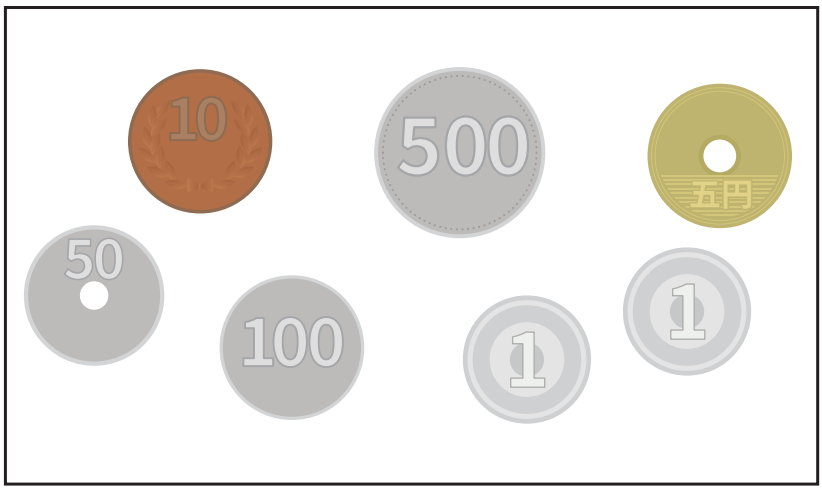

答え